小学1~3年生の

算数パズル王国 ジュニア

第128回　やじるしを　つくろう

おしろでは　うんどうかいの　じゅんびを　しています。
きょうは、 タイルで　あんないに　つかう　やじるしの　マークを　つくっています。
タイルの　むきは　かえることも　できますが、 うらがえして　おく　ことは　できません。

もんだい 1

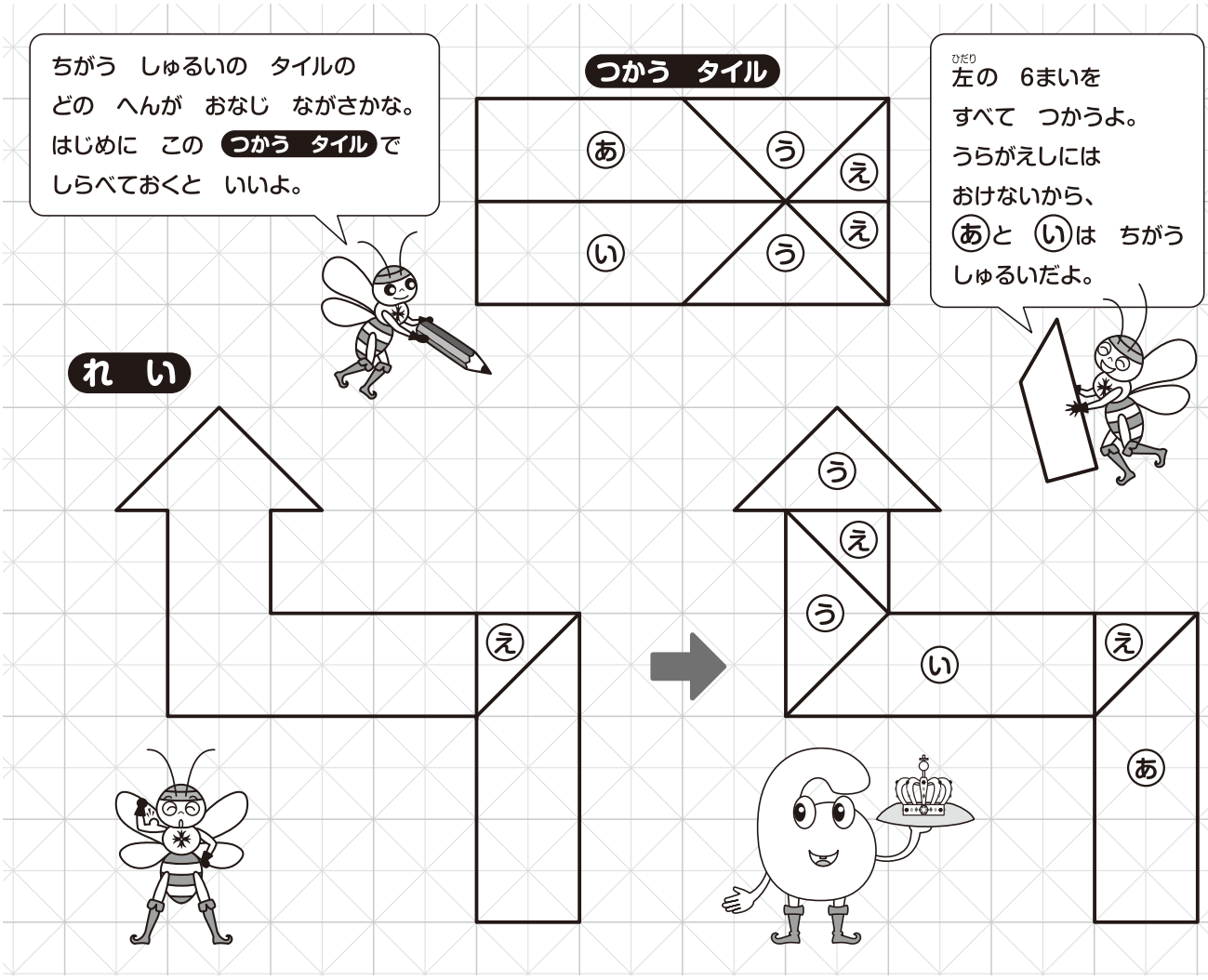

あ、 い、 う、 えの　4しゅるいの　タイル　6まいを　すべて
つかいます。 タイルの　おきかたが　わかるように　── を　なぞり、
それぞれの　タイルに　あてはまる　きごうを　かきましょう。

王様(おうさま)からひとこと

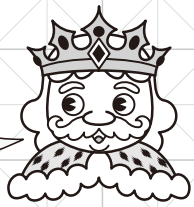

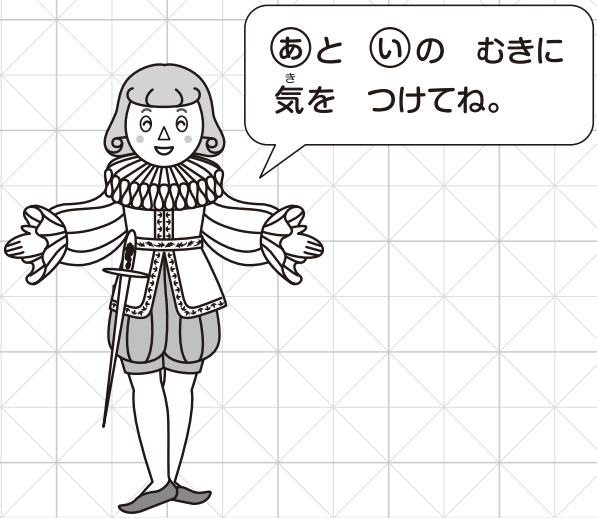

今回は図形パズル（裁ち合わせ）にチャレンジしましょう。画用紙を切って問題のようなタイルの形を作り、それを使って考えてもいいでしょう。

(1)

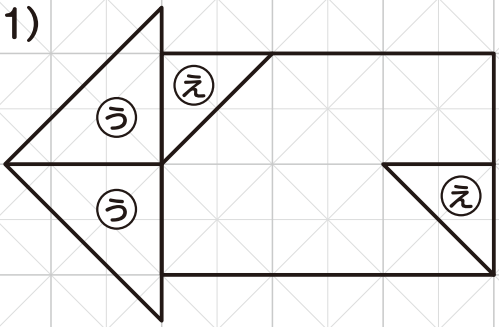

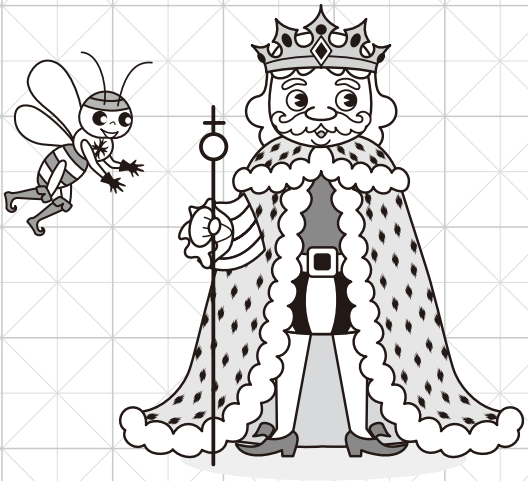

(2)

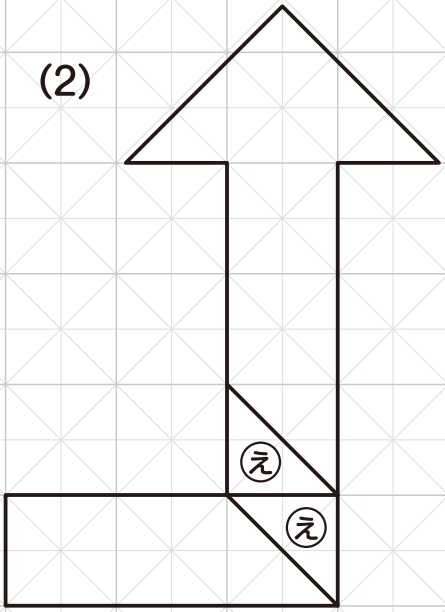

(3)

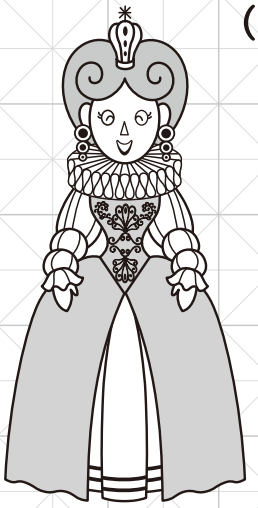

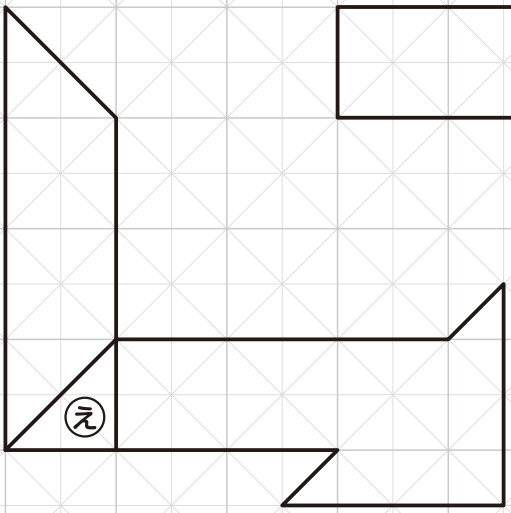

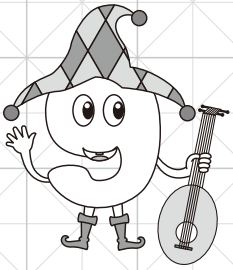

もんだい 2

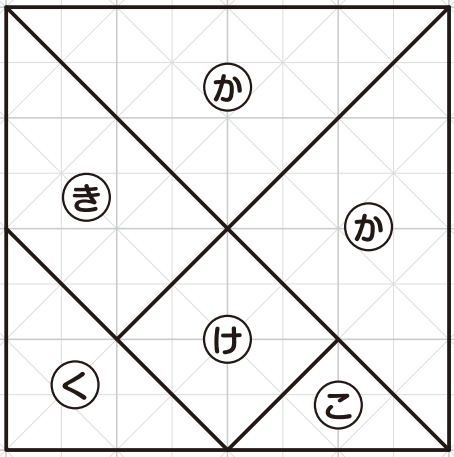

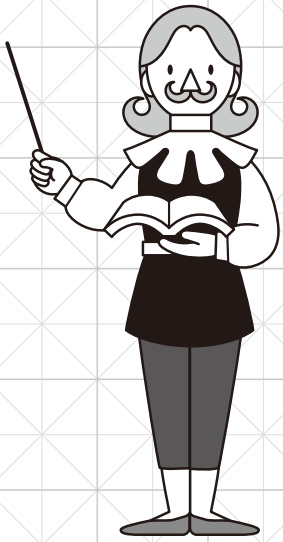

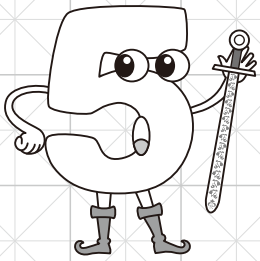

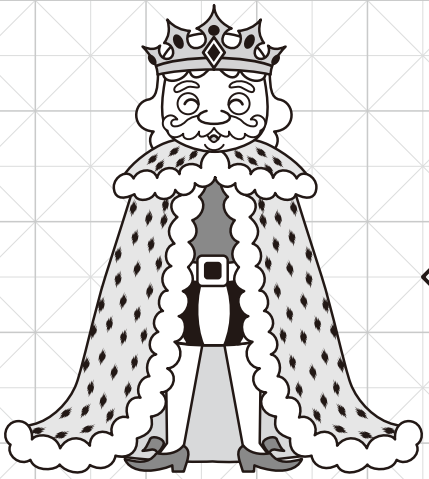

㋕、㋖、㋗、㋘、㋙の　5しゅるいの　タイル　6まいを
すべて　つかいます。 タイルの　おきかたが　わかるように　――を
なぞり、 それぞれの　タイルに　あてはまる　きごうを　かきましょう。

つかう　タイル

(1)

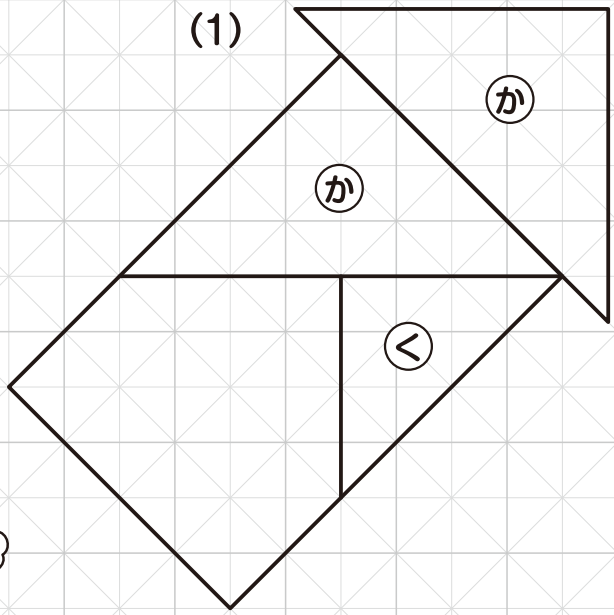

(2)

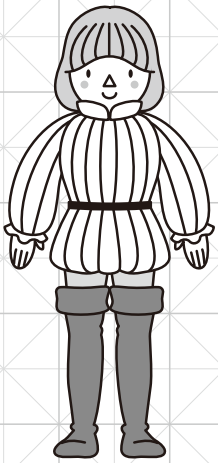

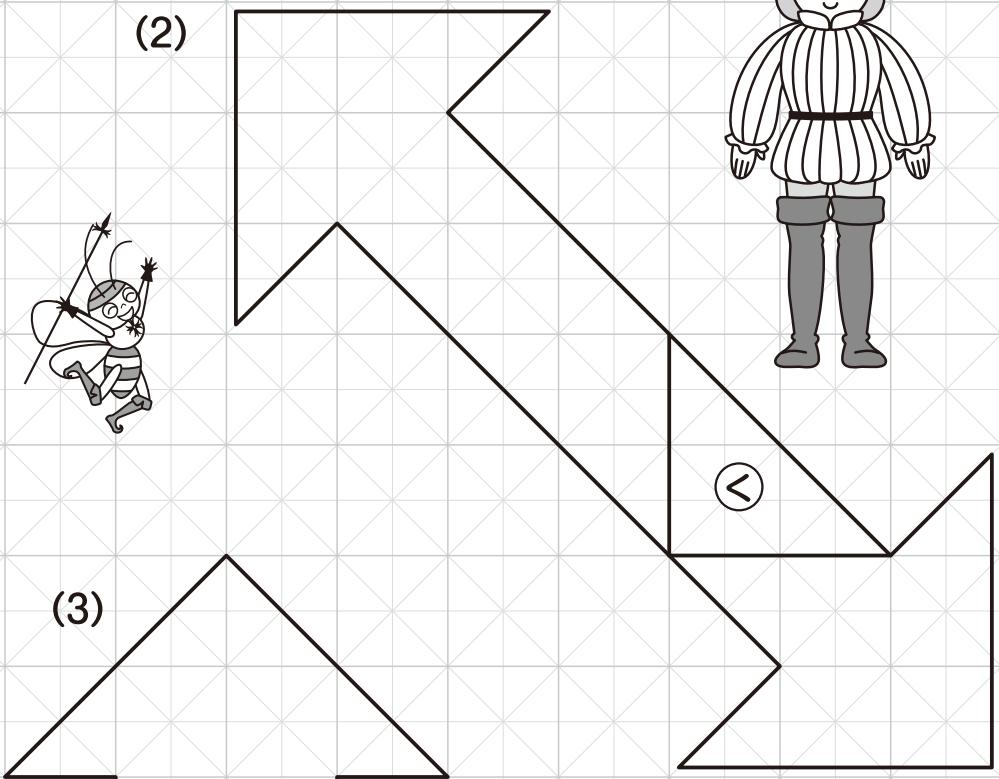

(3)

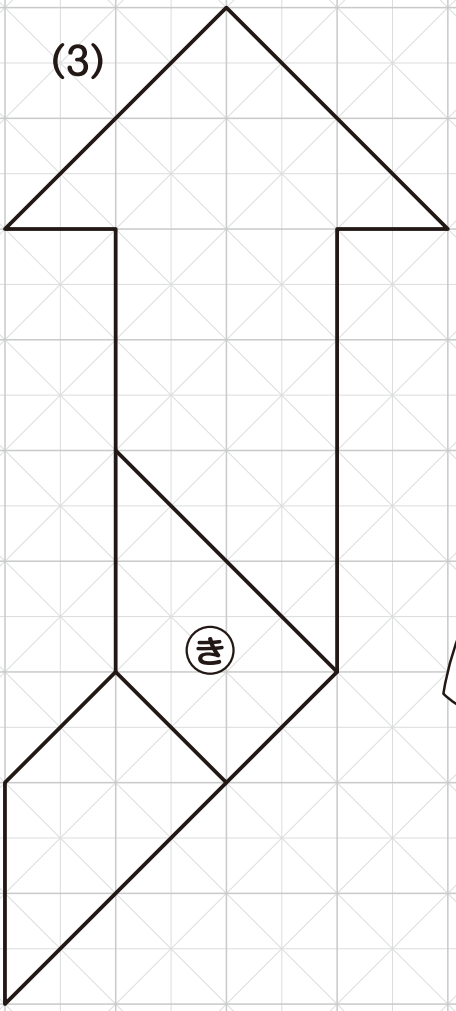

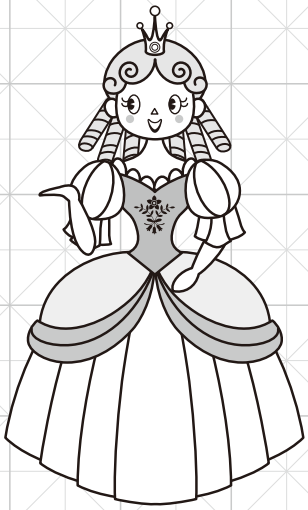

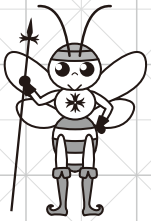

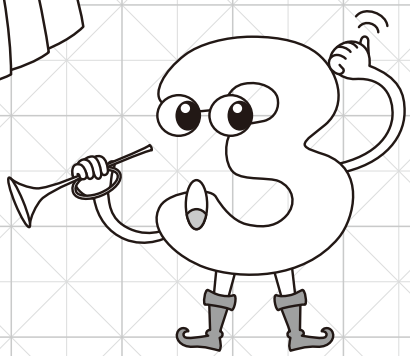

算数パズル王国 ジュニア こたえ

さあ　こたえあわせを　しよう。

もんだい 1

(1)

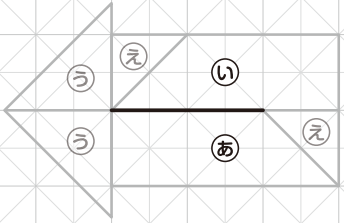

(2)

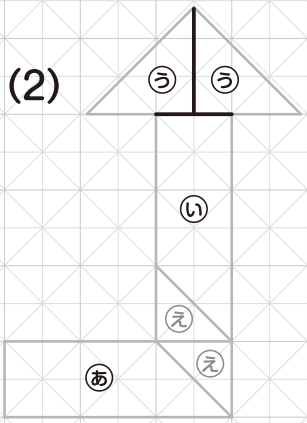

(3)

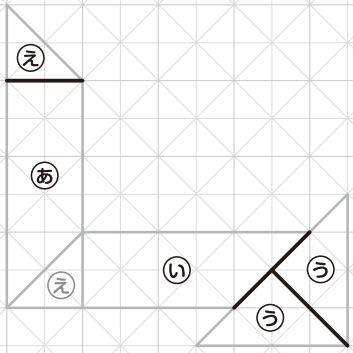

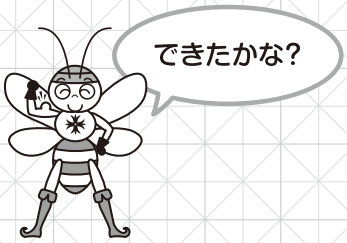

もんだい 2

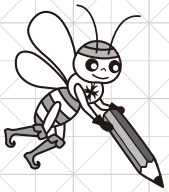

(1)

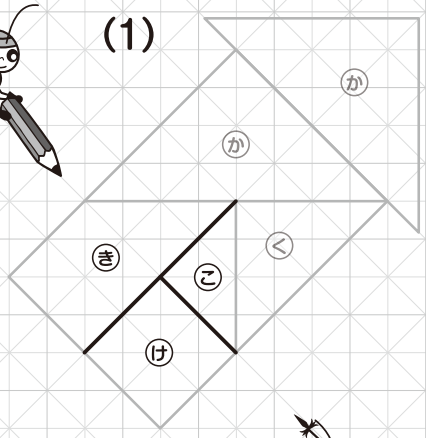

(2)

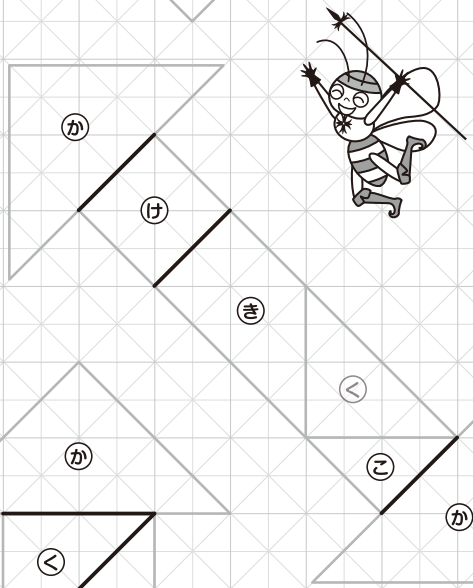

(3)

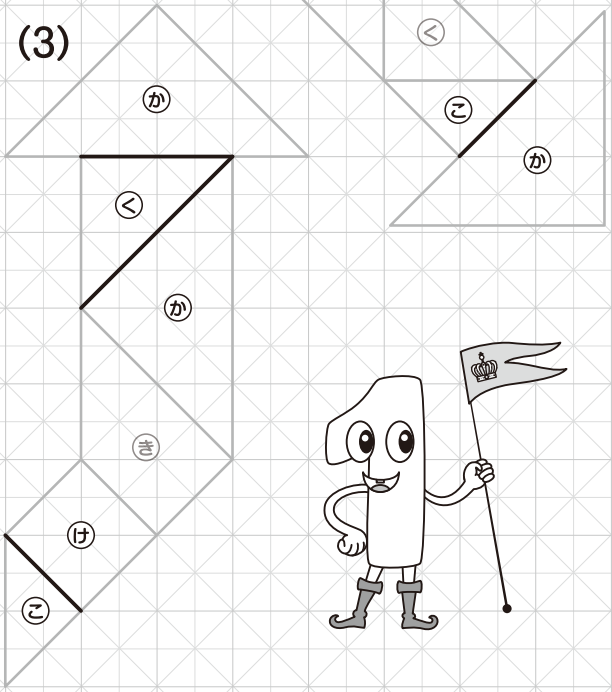