小学1~3年生の

算数パズル王国 ジュニア

第164回　→で　ゴー！

王さまたちは、秋の「→で　ゴー!」大会を　しています。

スタートから　ゴールまでの　すすみかたが　わかるように、○を　せんで　つなぎましょう。

ルール

① タイル（⇨○⇨　⇦○⇦　⇧○⇧　⇩○⇩）を　たくさん　よういします。

② スタートの　タイルを　きめて、その　タイルから　やじるしの　むきに　さからわないように、すべての　タイルの　○を　1かいずつ　とおって　すすみます。さいごに　ついた　タイルが　ゴールです。

すすみかたの　れい

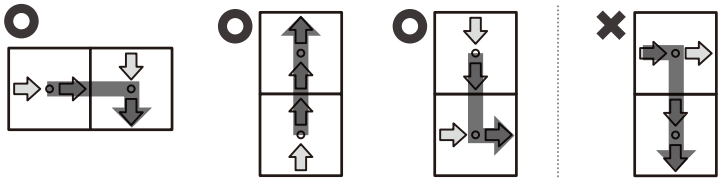

やじるしに　そって　すすめるのに　さからって、こういう　すすみかたを　しては　いけないよ。

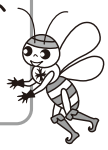

もんだい 1

スタートの　タイル（ス）が　わかっています。すべての　○を　とおる　すすみかたを　見つけ、さいごに　ついた　ゴールの　タイルに「ゴ」と　かきましょう。

れい

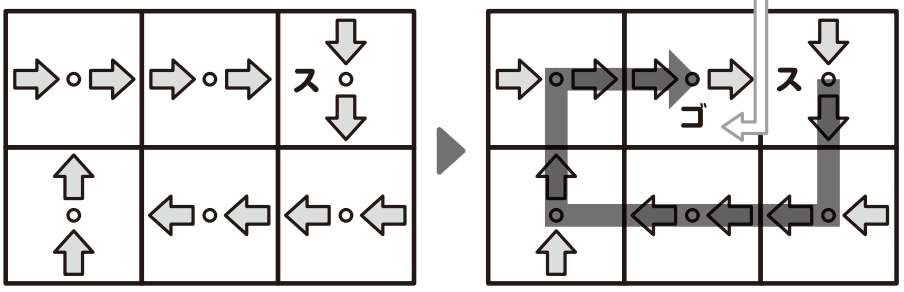

ここが　ゴールだよ。

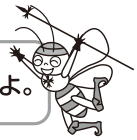

すべての　○を　とおっているね。

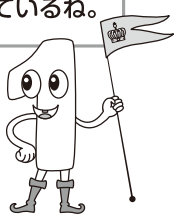

王様から　ひとこと

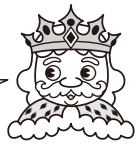

今回は、道順を考える問題にチャレンジしましょう。図から少し目を離して見ると、道のつながり方が見えてくるかもしれません。

(1)

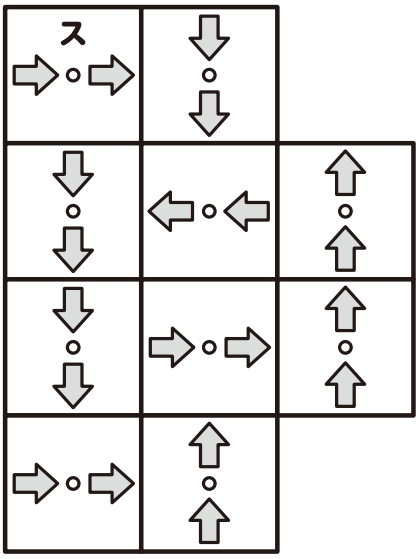

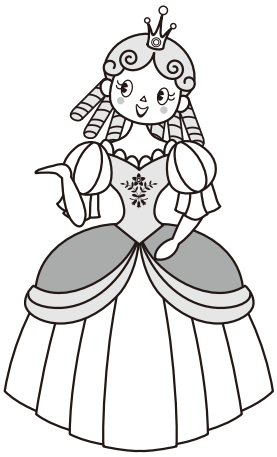

(2)

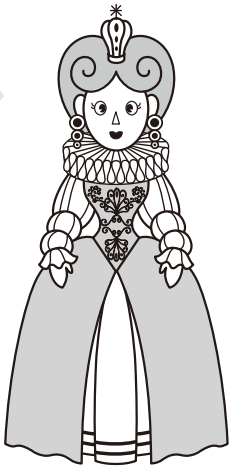

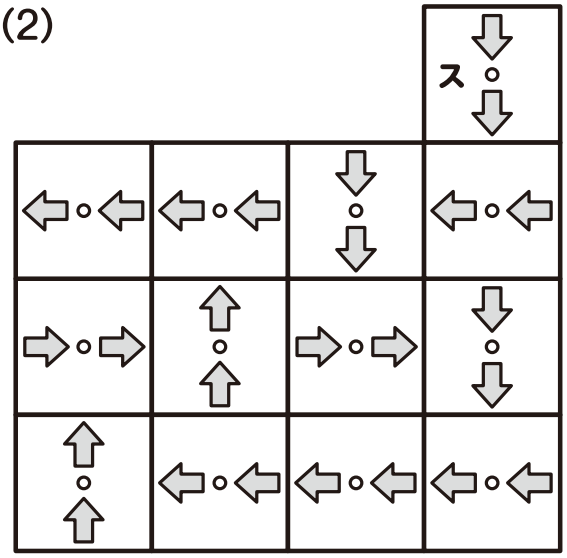

(3)

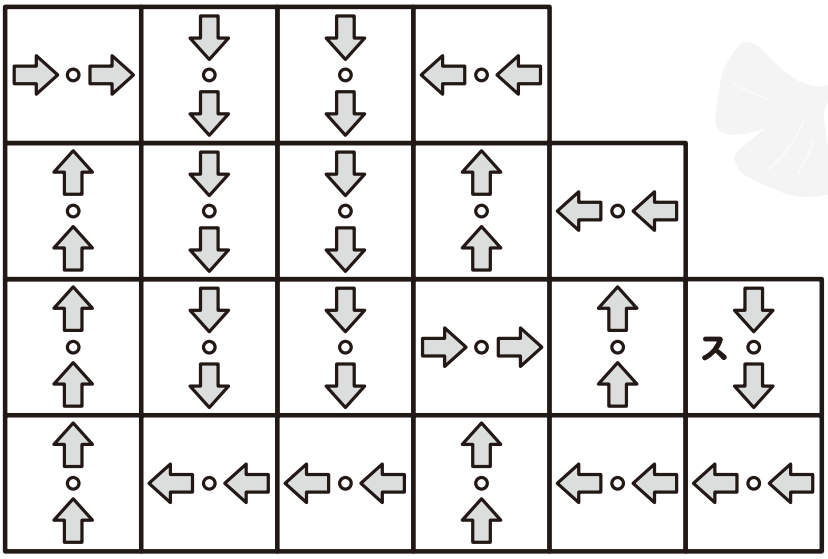

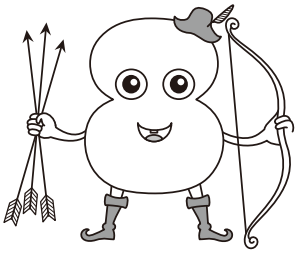

もんだい 2

スタート の タイルが わかりません。 どこから スタートすれば いいのかな。 すべての ○を とおる すすみかたを 見(み)つけ、 スタート には 「ス」と、 ゴール には 「ゴ」と かきましょう。

(1)

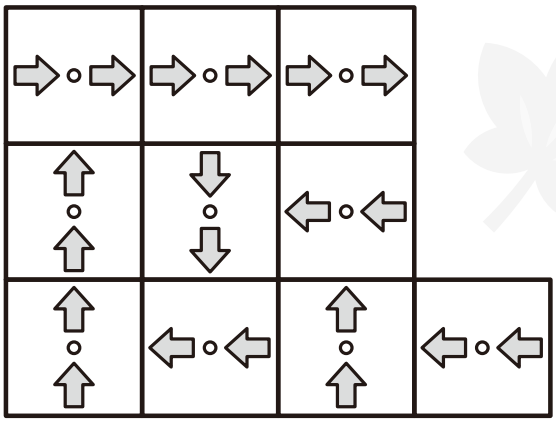

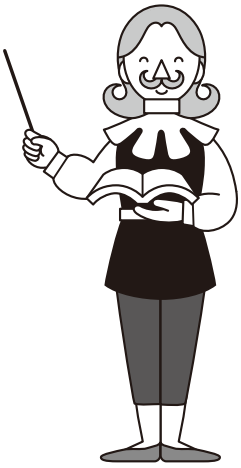

(2)

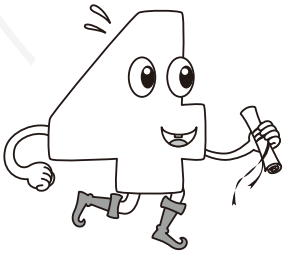

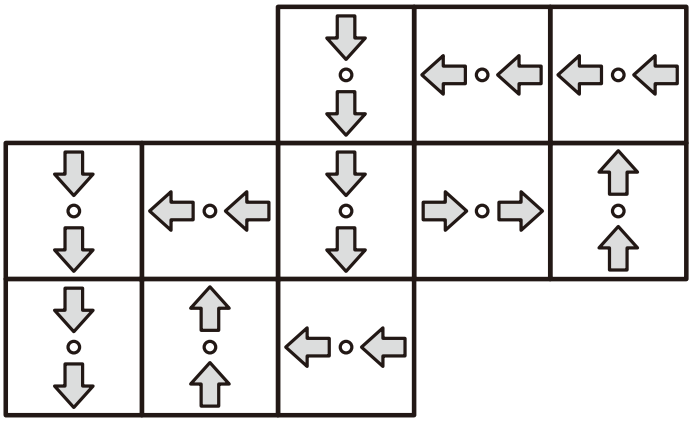

(3)

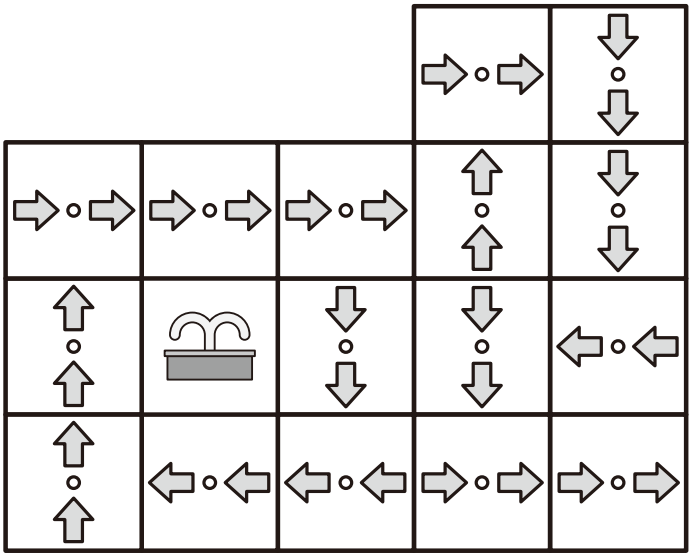

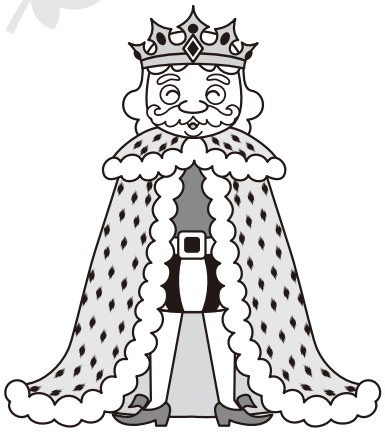

(4)

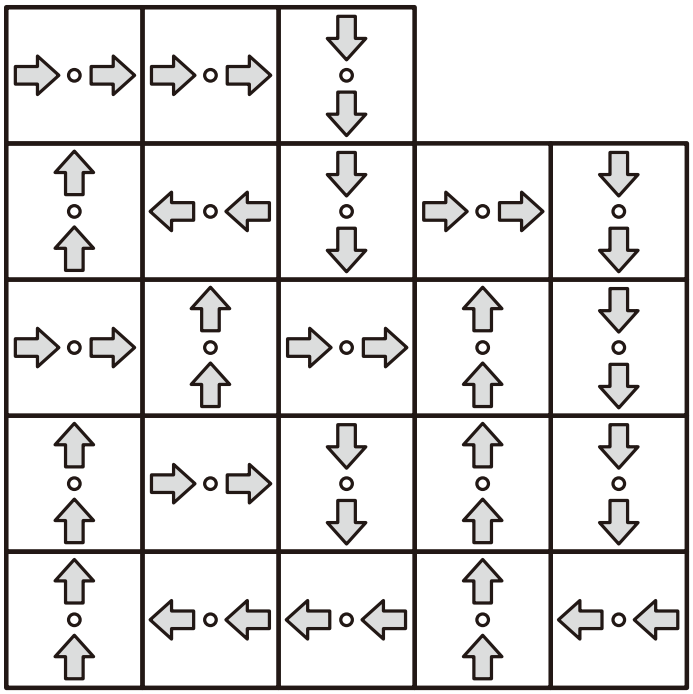

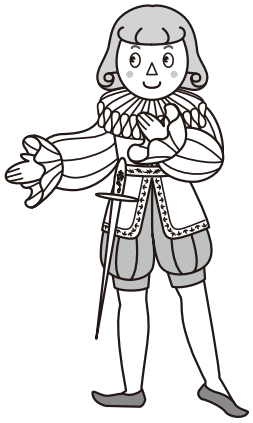

(5)

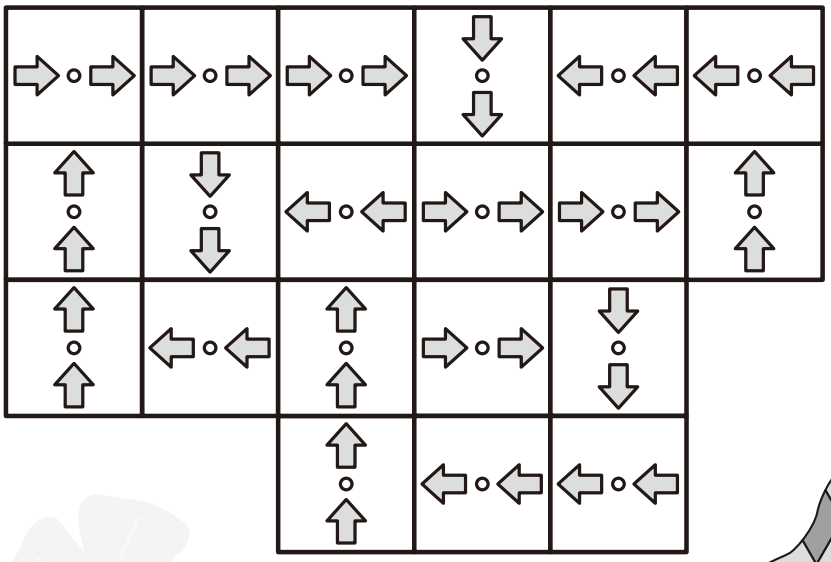

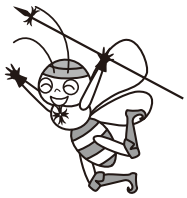

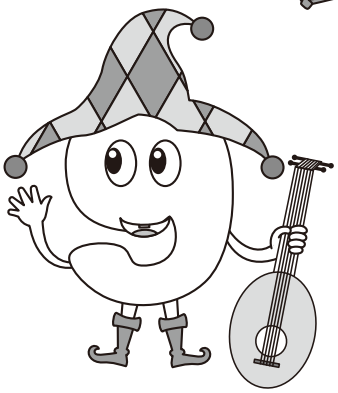

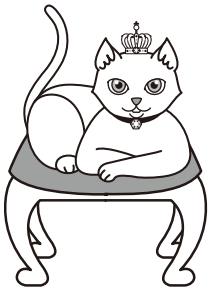

算数パズル王国 ジュニア こたえ

さあ　こたえあわせを　しよう。

もんだい 1

(1)

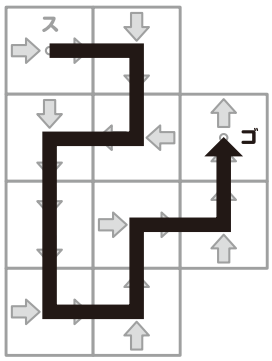

(2)

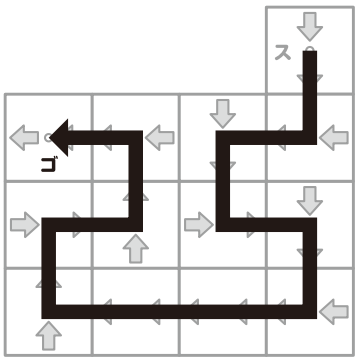

(3)

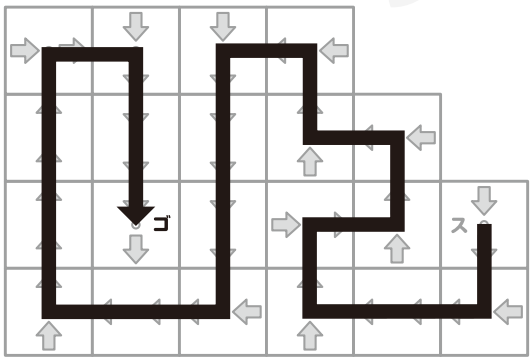

もんだい 2

(1)

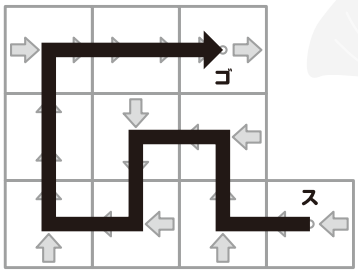

(2)

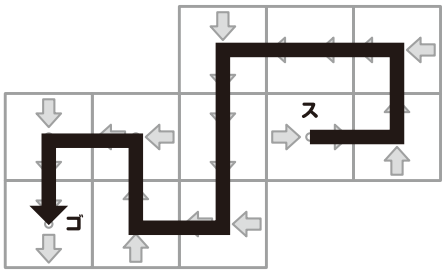

(3)

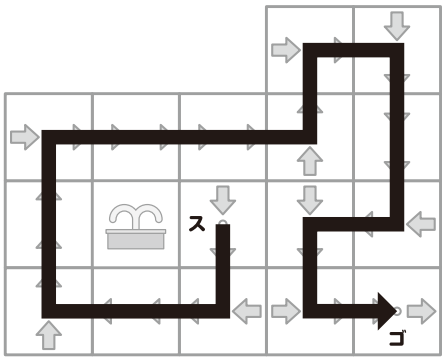

(4)

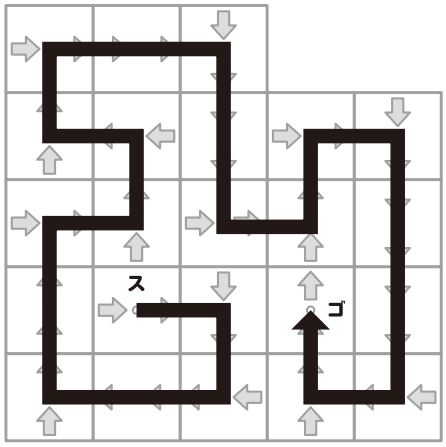

(5)

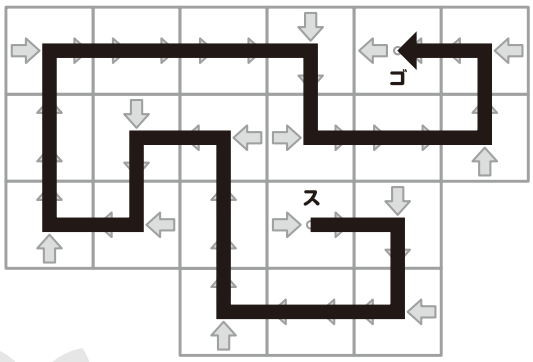

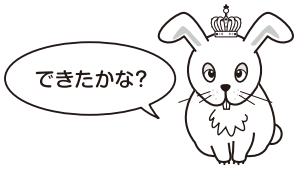