小学1~3年生の

算数パズル王国 ジュニア

第182回　半分　あげる

おしろの　花だんに　チューリップが　たくさん　さきました。
王さまと　大臣は　それを　町の　人たちに　くばっていきます。

くばりかたの　ルール

① は　もっている　チューリップの　本数の　半分を　出会った　町の　人に　あげます。
② 半分に　できない　本数（1、3、5、7、…）を　もっている　ときは、 から
1本　もらいます。その　あとに、もっている　本数の　半分を　あげます。

もんだい 1　町の　人たちに　くばっていったら、2本に
なりました。町の　人たちは　何本　もらったのかな。◯に
当てはまる　数を　書きましょう。

れい

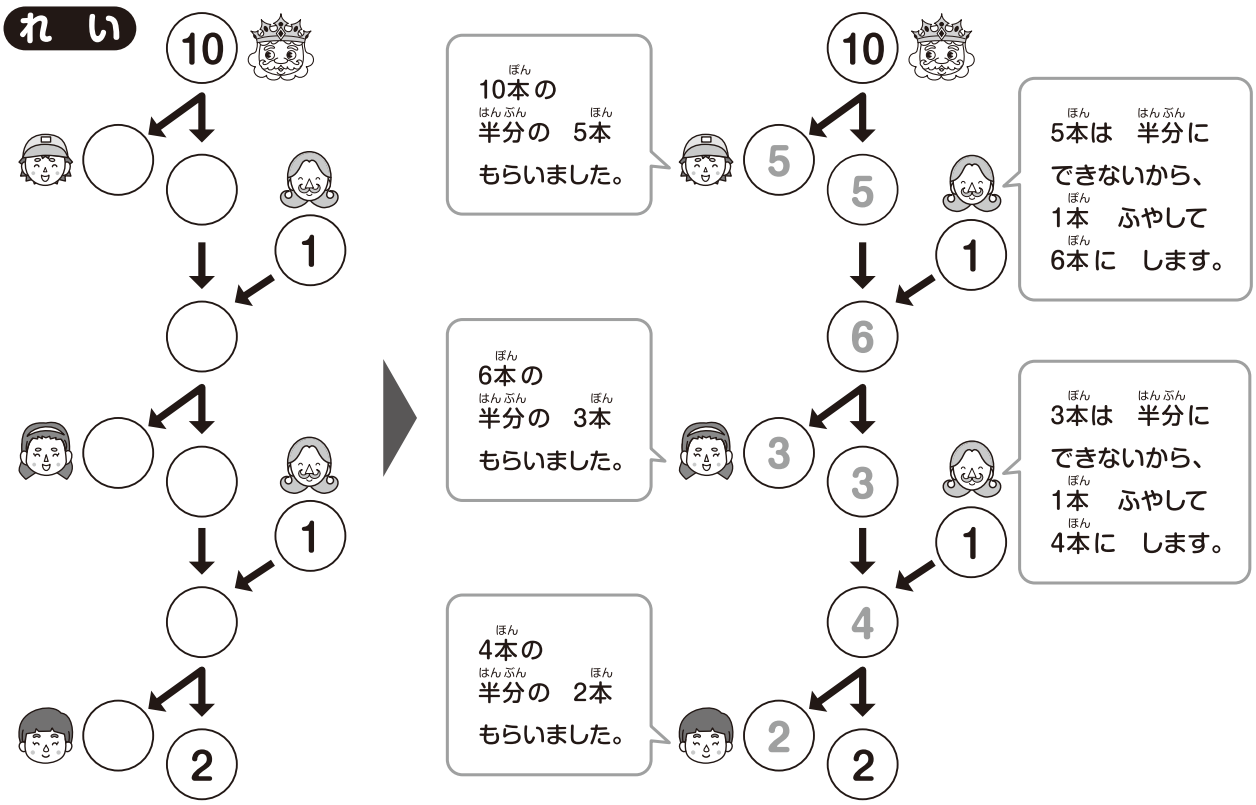

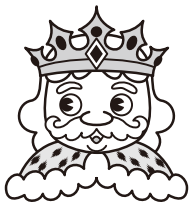

おうさま
王[redacted]

もんだい 2 町の　人たちに　くばっていったら、　3本に なりました。 町の　人たちは　何本　もらったのかな。 また、 はじめに　は　何本　もっていたのかな。 ◯に　当てはまる 数を　書きましょう。

(1)

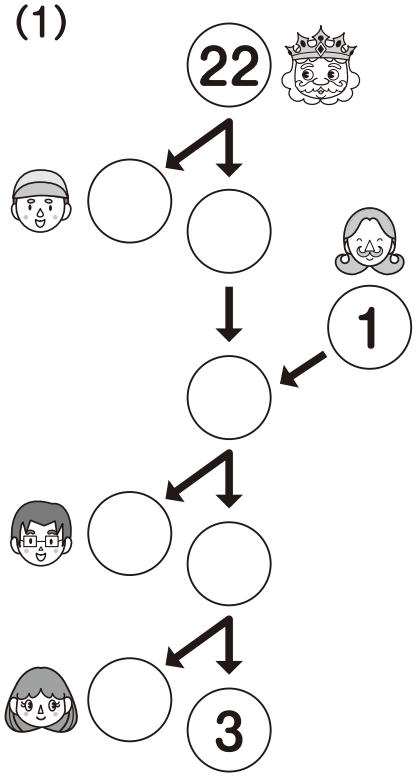

(2)

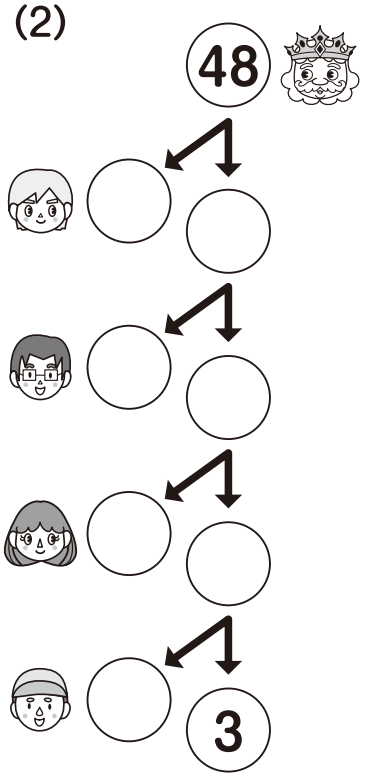

(3)

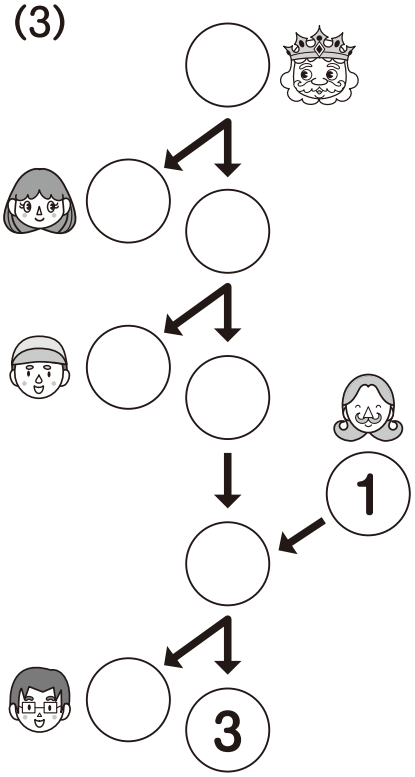

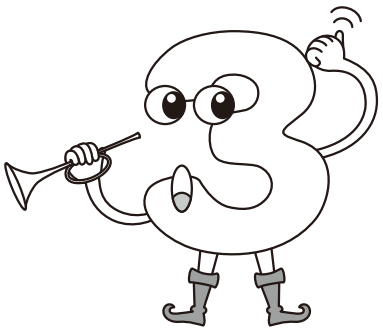

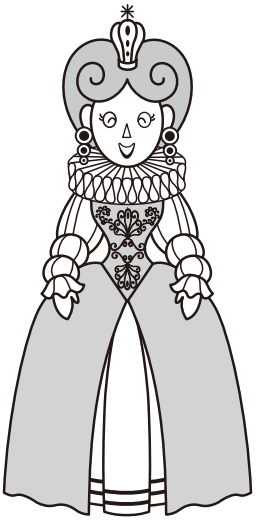

もんだい 3　町の　人たちに　くばっていったら、　2本に
なりました。 町の　人たちは　何本　もらったのかな。 また、
はじめに　は　何本　もっていたのかな。 ◯に　当てはまる
数を　書きましょう。

(1)

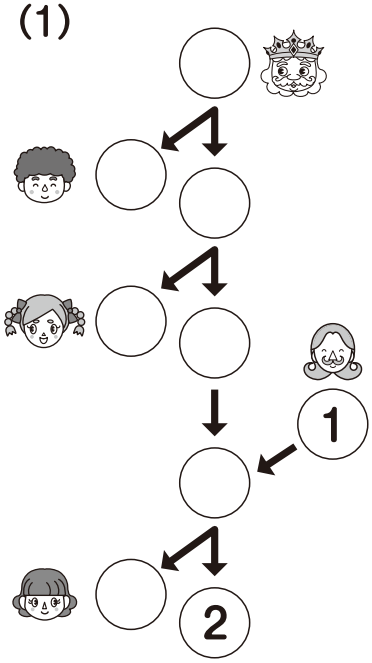

(2)

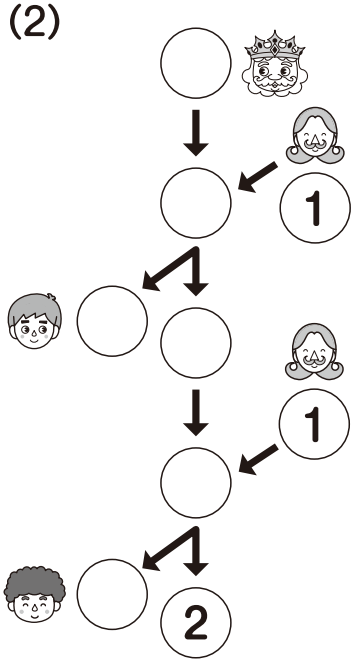

(3)

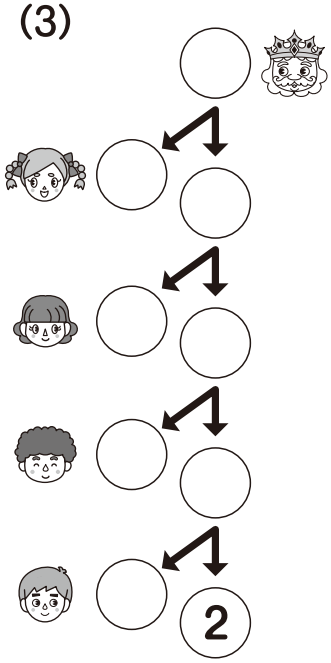

(4)

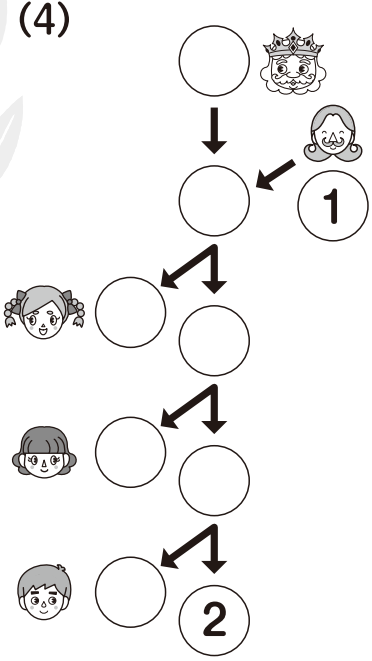

(5)

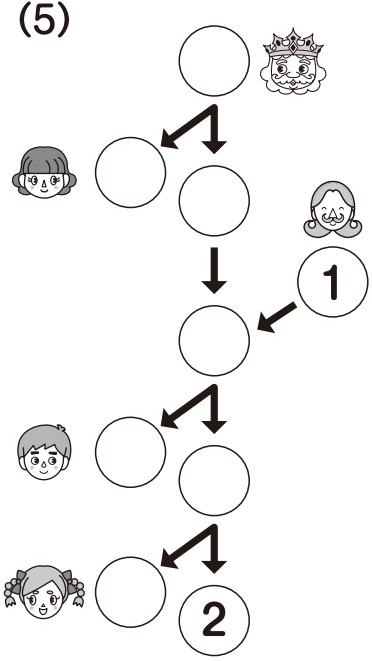

算数パズル王国 ジュニア こたえ

さあ　こたえあわせを　しよう。

もんだい 1

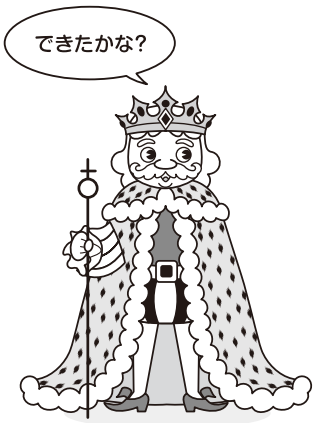

(1)

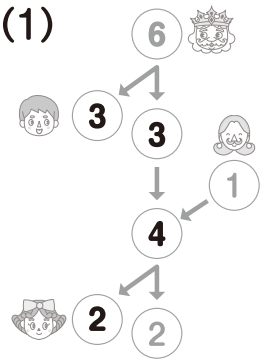

(2)

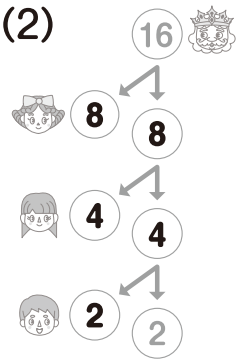

(3)

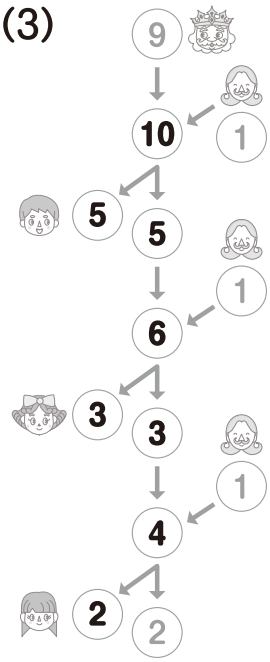

もんだい 2

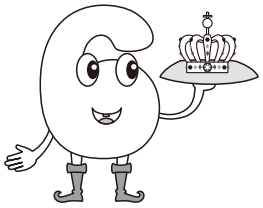

(1)

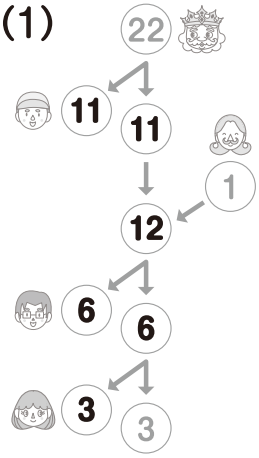

(2)

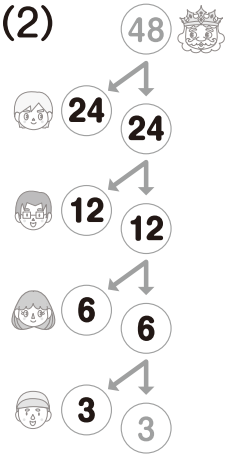

(3)

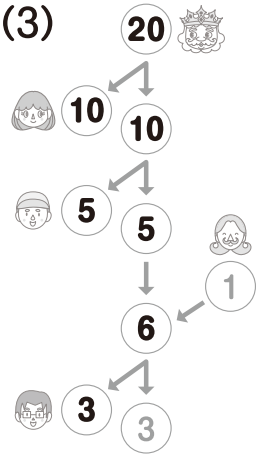

もんだい 3

(1)

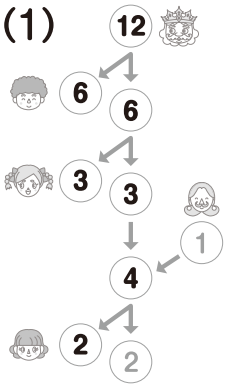

(2)

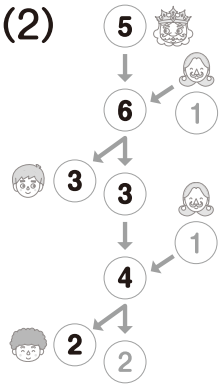

(3)

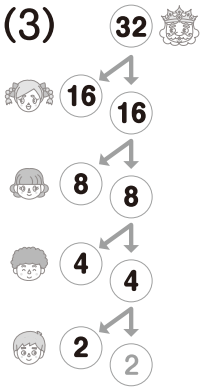

(4)

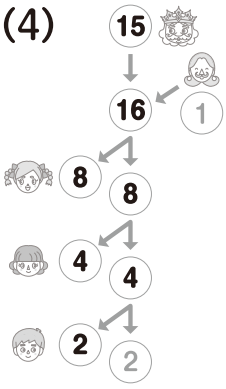

(5)

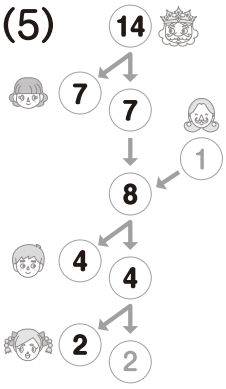